The University of the State of New York

REGENTS HIGH SCHOOL EXAMINATION

ENTORNO FÍSICO
CIENCIAS DE LA TIERRA

Jueves, 26 de enero de 2012 — 1:15 a 4:15 p. m., solamente

FOLLETO DE RESPUESTAS

Estudiante . . . . . Sexo: ☐ Masculino ☐ Femenino

Maestro . . . . . .

Escuela . . . . . Grado . . . . . .

Escriba sus respuestas para la Parte B–2 y la Parte C en este folleto.

Parte B–2

51

52 Número de posición: _____

53 _____ **días**

54 Número de posición: _____

55

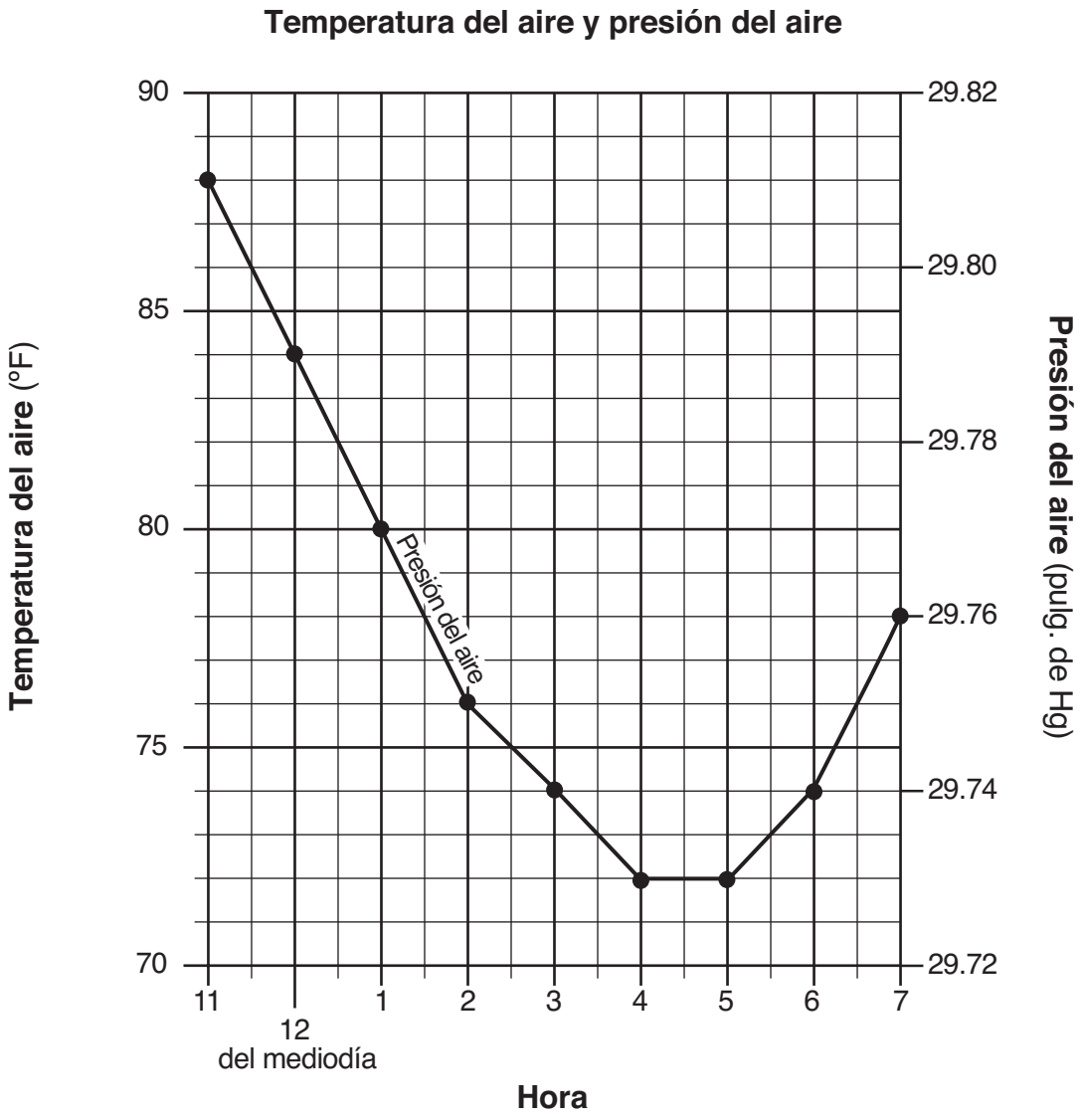
Temperatura del aire y presión del aire
90
85
80
75
70
29.82
29.80
29.78
29.76
29.74
29.72
Temperatura del aire (°F)
Presión del aire (pulg. de Hg)
Presión del aire
11
12
del mediodía
1
2
3
4
5
6
7
Hora

56 _____

_____

57 Período _____

Época _____

58 _____

59 _____

_____

60 Hace _____ **millones de años**

61

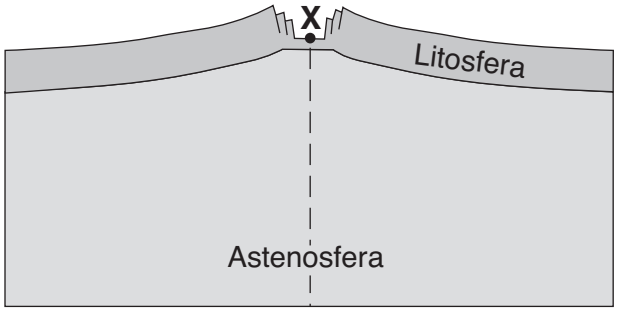

62 Placa _____ y **Placa** _____

63 _____

_____

64 Temperaturas finales: _____

Explicación: _____

_____

65 _____

Parte C

66

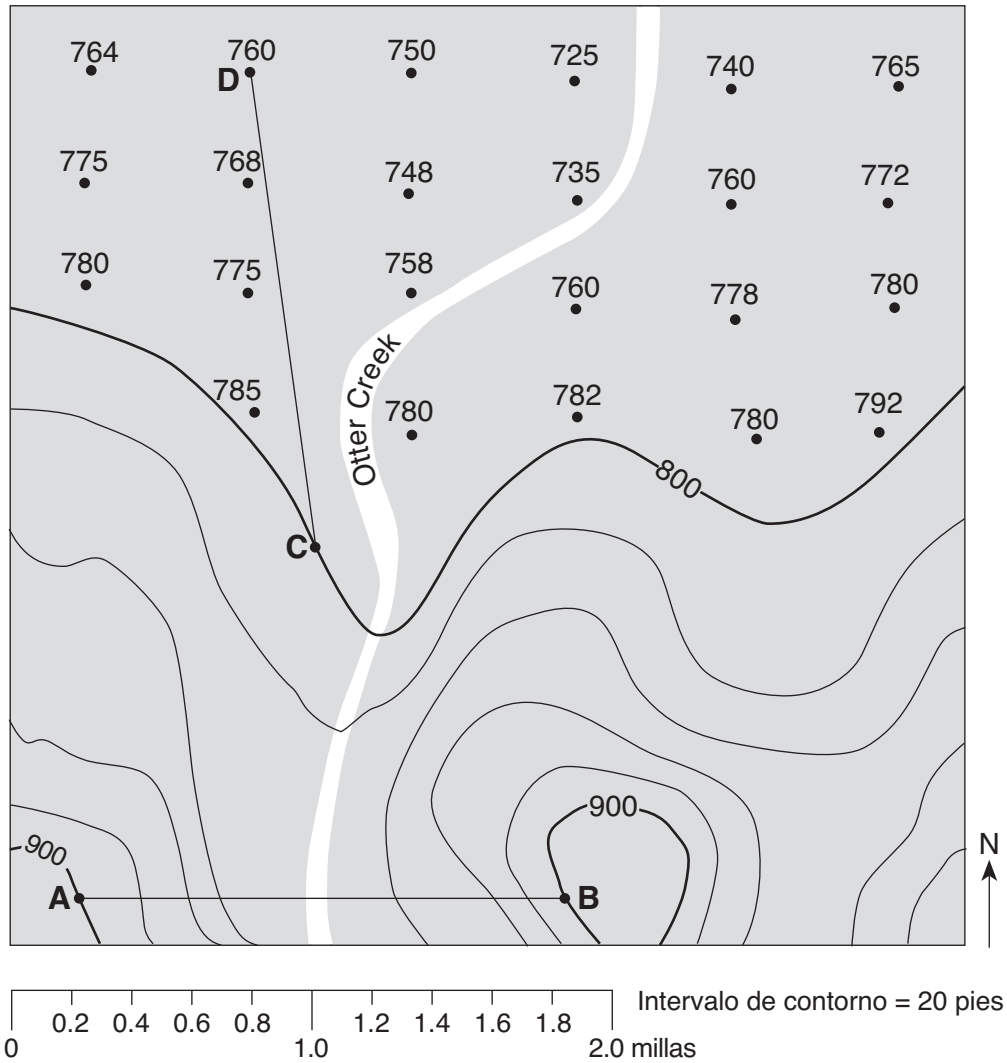
764
760
D
750
725
740
765
775
768
748
735
760
772
780
775
758
760
778
780
785
780
782
780
792
Otter Creek
800
C
900
900
A
B
N
0
0.2
0.4
0.6
0.8
1.0
1.2
1.4
1.6
1.8
2.0 millas
Intervalo de contorno = 20 pies

67

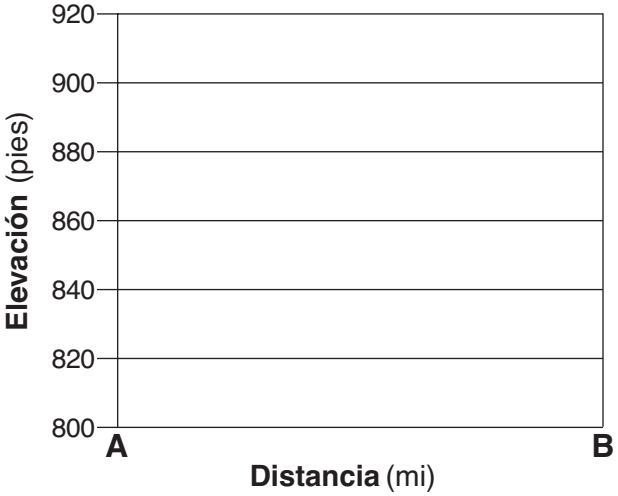
920
900
880
860
840
820
800
Elevación (pies)
A
B
Distancia (mi)

68 Gradiente = _____

69 _____

_____

70 _____

_____

71 _____

72 En forma de U: _____

En forma de V: _____

73 Punto: _____

Explicación: _____

_____

74 _____

_____

75 _____

76 _____

77 _____

_____

78 (1) _____

(2) _____

79 (1) _____

(2) _____

80 (1) _____

(2) _____

81 _____

82 Posición marcada con letras: _____

83 _____ **horas**

84

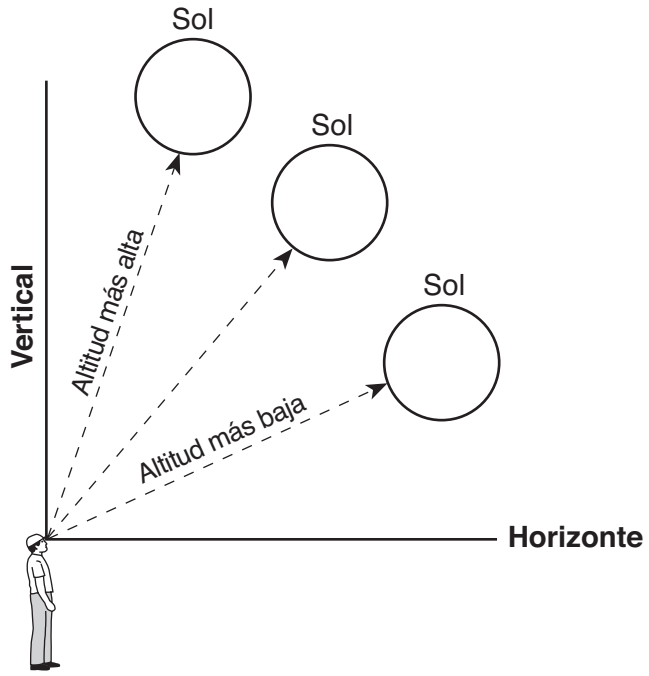

85 Profundidad relativa: _____

Temperatura relativa: _____

P.S./EARTH SCIENCE SPANISH EDITION

Impreso en papel reciclado

P.S./EARTH SCIENCE SPANISH EDITION