KOREAN EDITION
U.S. HISTORY AND GEOGRAPHY
WEDNESDAY, JANUARY 29, 2003
1:15 p.m. to 4:15 p.m., only

The University of the State of New York

REGENTS HIGH SCHOOL EXAMINATION

미국 역사 및 정부
(UNITED STATES HISTORY AND GOVERNMENT)

2003년 1월 29일 (수) - 오전 1:15 - 오후 4:15에만 실시

학생 성명 _____

학교명 _____

자신의 성명과 학교명을 위 줄에 인쇄체로 기입하십시오. 다음, 이 책자의 마지막 페이지에 있는 파트 I 답안지를 여십시오. 점선을 따라 마지막 페이지를 접은 다음, 주의해서 천천히 답안지를 절취하십시오. 다음, 답안지의 위 부분에 기입하십시오. 에세이 책자는 각 페이지의 위 부분에 자신의 성명과 학교명을 인쇄체로 기입하십시오.

이 시험은 세 파트로 구성됩니다. 모든 파트의 **모든** 질문에 답하십시오. 검정 혹은 진한 청색 잉크를 사용하여 답하십시오.

파트 I에는 50개의 선다형 문제가 있습니다. 이 문제에 대한 답을 별도의 답안지에 기입하십시오.

파트 II에는 특정 주제를 다루는 에세이 문제가 하나 있습니다. 이 질문에 대한 답은 에세이 책자의 1페이지부터 기입하십시오.

파트 III는 여러 개의 문서에 기반을 두고 있습니다.

파트 IIIA에는 여러 문서들이 있습니다. 각 문서의 끝에는 하나 이상의 문제들이 나옵니다. 각 시험 책자의 문제에 대한 답을 그 질문 뒤에 있는 줄에 기입하십시오. 이 섹션의 첫 페이지에 자신의 성명과 학교명을 반드시 기재합니다.

파트 IIIB에는 문서들에 근거한 에세이 문제가 하나 있습니다. 이 문제에 대한 답은 에세이 책자의 7페이지부터 기입하십시오.

시험을 마친 다음에는 파트 I 답안지에 인쇄된 진술문에 서명함으로써, 시험을 치르기 전에 문제나 답에 대한 불법적인 지식이 없었으며 시험을 치르는 동안 도움을 주지도 또한 받지도 않았음을 의미합니다. 이 진술문에 서명하지 않는 학생의 답안지는 인정하지 않습니다.

지시가 있을 때까지 이 시험 책자를 열지 마십시오.

파트 I

이 파트의 모든 문제에 답하십시오.

설명 (1-50): 각 문장이나 질문에 대해, 그 문장이나 질문에 가장 적절한 단어나 표현에 해당하는 *번호*를 답안지에 기입하십시오.

1 버지니아 하원(Virginia House of Burgess)은 13개 식민지의 민주주의 발전에 중요했는데 그 이유는?

(1) 정부의 대표자 형태에 대한 본보기를 제공했기 때문
(2) 미국 최초의 성문화된 헌법을 규정했기 때문
(3) 상원의원의 직접 선거를 제공했기 때문
(4) 행정 거부권에 대한 국회 재가결의 관행을 시작했기 때문

2 "여러분이 지금 시도하는 것은 한 가난한 인쇄공이나 뉴욕만의 주장이 아닙니다. 절대 아닙니다! 그 결과는 아메리카의 주요 〔대륙〕에서영국 정부 하에 거주하는 모든 자유인에게 영향을 미칠 수 있습니다. 그것은 최상의 주장입니다. 그것은 자유를 위한 주장입니다 조물주와 우리 국가의 법은 진실을 말하고 글로 발표함으로써 (적어도 이 부분의 세계에서는), 독단적인 권력을 노출시키고 반대하는 자유에 대한 권리를 우리에게 부여했습니다."
- 1735년 앤드루 해밀튼(Andrew Hamilton)

이러한 법정의 최종 변론은 식민지 시대의 미국에서 어떠한 민주주의 원칙을 확립하는데 도움을 주었는가?

(1) 배심원에 의한 재판
(2) 동등한 투표권
(3) 사유 재산의 보호
(4) 언론의 자유

3 토마스 페인(Thomas Paine)이 쓴 상식론(Common Sense)이란 책자는 독립전쟁에서 미국의 주장을 지원했는데, 그 이유는?

(1) 프랑스가 영국에 대한 투쟁에 동참하도록 설득했기 때문
(2) 인지 조례(Stamp Act)의 철회를 초래했기 때문
(3) 연방 합중국의 정부를 위한 신규 제도를 창출했기 때문
(4) 결정하지 못한 개인들이 독립을 지원하도록 설득했기 때문

4 어떠한 지리적 요인이 미국에서 산업화의 조기 형태에 가장 큰 영향을 주었는가?

(1) 공장을 건립할 수 있는 평지의 부족
(2) 목재와 석탄의 부족
(3) 온화한 기후에서 거주하려는 노동자의 희망
(4) 기계 작동에 필요한 수력 이용가용성

5 미 연방 합중국 헌법은 무엇에 의해 식민지 연합헌장(Articles of Confederation)의약점을 시정했는가?

(1) 정부의 3부 창출
(2) 주 정부에 대한 보다 강력한 권한 부여
(3) 주의 권리에 대한 명백한 정의 제공
(4) 모든 백인 남성에게 투표권 부여

6 1787년 헌법 제정 회의(Constitutional Convention)에서 도달한 중대한 타협은 무엇에 대한 합의였는가?

(1) 인구 조사에서 노예를 제외
(2) 수입상품에 대한 관세를 금지
(3) 양원제 의회를 확립
(4) 대통령의 임기 회수를 제한

7 어떠한 집단이 독립 선언서와 연방 합중국 헌법에 명시된 아이디어에 가장 큰 영향을 주었는가?

(1) 스페인과 포르투갈의 정치 지도자들
(2) 중세의 종교 지도자들
(3) 르네상스 시대의 작가들
(4) 계몽운동(Enlightenment)의 철학자들

8 연방 합중국 헌법의 초안자들이 10년 마다 인구조사를 하는 요구조건을 포함시킨 일차적 이유는 무엇인가?

(1) 이민자 숫자의 통제를 위해
(2) 의회의 대의원 결정을 위해
(3) 새로운 주 설립 필요 시기를 결정을 위해
(4) 인구 성장의목표 설정을 위해

아래 차트와 사회과에 대한 지식을 바탕으로 9번 및 10번 문제에 답하십시오.

전쟁을 위한 준비

	영국	13개 식민지
인구	약 12,000,000	약 2,800,000
제조	고도로 발달하고 번성했다	거의 없었다
재정력	세계에서 가장 부유한 국가	전쟁을 지원할만한 돈이 없었다
군대	잘 훈련된 대규모 군대 및 독일인 용병	싸우려는 의지는 있으나 장비가 부족한 전적인 의용군
지도자	헌신적이고 능력을 갖춘 장교들이 많음	지도력이 있는 소수의 장교들
지형	보급 기지에서 멀리 떨어진 익숙하지 않은 지형	제한되었지만 쉽게 보급이 가능하며 익숙한 지형

9 미국 독립 전쟁(American Revolutionary War)에 대한 결론 중에서 이 차트의 내용이 가장 분명히 뒷받침하는 것은?

(1) 영국은 미국 식민지에 비해 전쟁에 대한 이점이 적었다.
(2) 13개 식민지는 전쟁 초기에 약점보다는 이점이 많았다.
(3) 영국은 13개 식민지와의 전쟁에 드는 비용이 그만한 가치가 있는 것이라고 생각하지 않았다
(4) 13개 식민지는 영국과의 전쟁에 있어서 많지는 않지만 중요한 이점들을 가지고 있었다

10 독립 전쟁에서 미국의 승리에 대한 중요한 이유 가운데 위 차트에서 누락된 것은?

(1) 13개 식민지의 해군의 우수성
(2) 외국의 지원
(3) 철도와 운하 지배력
(4) 많은 숫자의 인디언 동맹

11 다음 중 어느 신문기사 제목이 견제와 균형 제도의 운영을 보여주는가?

(1) **"상원이 대통령이 선택한 대법원 판사를 거부하다"**
(2) **"플로리다 주가 연방 하원 2석을 얻다"**
(3) **"알바니 카운티가 의회로부터 교통 개발에 필요한 $4백만을 수령하다"**
(4) **"뉴욕 주가 약물 검사에 대한 연방 법규를 거부하다"**

12 상원의원을 직접 선거하기로 바꾼 것, 투표 연령을 18세로 낮춤 그리고 대통령 임기를 2번으로 제한 등은 모두 다음 중 어느 사항의 집행에 대한 그 실례가 됩니까?

(1) 사법 심사
(2) 견제와 균형
(3) 대통령 특권
(4) 헌법 수정 절차

13 미국 헌법이 유연성 있는 문서로 간주되는 이유 가운데 하나는?

(1) 10년마다 고칠 수 있음으로
(2) 복수정당 제도의 창출을 허용함으로
(3) 연방법의 변경에 대한 권한을 주에게 부여함으로
(4) 탄력 있는 조항을 포함하고 있음으로

14 대부분의 사학자들은 알렉산더 해밀튼(Alexander Hamilton)을 성공적인 재무 장관으로 간주하는데 그 이유는?

(1) 모든 국가와의 무역을 확장했기 때문
(2) 신생 국가에 필요한 건전한 재무 계획을 확립했기 때문
(3) 각 주간의 관세를 철폐했기 때문
(4) 과거의 연방정부 채무에 대한 지불을 반대했기 때문

15 명백한 운명(Manifest Destiny) 원칙의 영향을 가장 많이 받은 사건은 무엇인가?

(1) 제임스 타운의 설립
(2) 독립 전쟁에서 영국의 패배
(3) 플로리다 주의 매입
(4) 멕시코가 양도한 영토의(Mexican Cession)의 획득

16 존 마샬(John Marshall)이 대법원장으로 있었던 기간(1801-1835) 동안, 대법원은 다음 중 어느 사항에 의해 그 권한이 증가되었는가?.

(1) 서부에서의 노예 제도의 확산 제한
(2) 헌법에서 연방정부 우월 조항을 확대
(3) 의회와의 논쟁 시 대통령과 동참
(4) 두 정당간의 논쟁으로부터 회피

17 "내분이 일어난 집안은 지탱될 수 없습니다 저는 미합중국이 해체되리라고 기대하지 않습니다; 저는 집안이 넘어질 것이라고 기대하지 않습니다; 그리고 분열이 중단될 것이라고 기대합니다. 모두 하나가 될 것입니다. 그렇지 않으면..."
- 아브라함 링컨(Abraham Lincoln), 1858년

이 연설에서 말하는 "분열된 의회"의 제일 요인은 무엇입니까?

(1) 확장주의
(2) 멕시코와의 전쟁
(3) 노예제도
(4) 참정권 운동

18 남북 전쟁 이후 소작 제도는 남부에 어떠한 영향을 주었는가?

(1) 과거에 노예 신분인 자에 대한 경제적 의존성을 초래했다.
(2) 남부에 투자 자본을 가져왔다.
(3) 북부인들의 남부 이주를 촉진시켰다.
(4) 농장 이익의 보다 공평한 분배를 제공했다.

19 1800년대 말에 연방합중국의 산업화는 다음 중 어떤 사항을 초래했는가?.

(1) 중산층의 성장
(2) 노동 조합 회원수의 전반적인 하락
(3) 차별철폐 조처 프로그램의 창출
(4) 천연 자원의 사용 감소

20 19세기 말엽, 노동조합 지도자들이 이민자에 반대하여 사용한 주요 논리는 ?

(1) 이민자가 연방 합중국 시민으로부터 일자리를 빼앗는다.
(2) 이민자가 미국 생활의 풍요에 기여하는 것이 거의 없다.
(3) 이민자가 사회 복지 비용의 제정적 고갈을 초래한다.
(4) 이민자가 미국 문화에 동화를 거부한다

아래 차트와 사회과에 대한 지식을 바탕으로 21번 문제에 답하십시오.

연방합중국의 시골과 도시 인구

연도	시골	도시
1860	25,226,803	6,216,518
1870	28,656,010	9,902,361
1880	36,059,474	14,129,735
1890	40,873,501	22,106,265
1900	45,997,336	30,214,832
1910	50,164,495	42,064,001
1920	51,768,255	54,253,282

출처: 인구조사국

21 이 차트의 정보는 인구 성장에 관한 어떠한 일반론을 뒷받침하는가?

(1) 모든 인구 조사마다 시골 인구가 도시 인구를 초과했다.
(2) 1920년이 되면서 시골보다는 도시에 더 많은 인구가 있었다.
(3) 남북 전쟁은 인구 성장률을 상당히 둔화시켰다.
(4) 도시 인구 성장의 대부분은 시골으로부터 유입되는 인구에 기인했다.

22 농민 공제 조합원 및 인민당(Granger and Populist) 운동의 목적은?

(1) 미국 흑인의 권리 신장
(2) 서부 농부들이 불공평한 경제적 관행을 투쟁하도록 지원
(3) 은행 업계에 대한 지원 제공
(4) 정부의 간섭 없는 대기업의 확장

23 1887년 도스법(Dawes Act of 1887)의 목적은?

(1) 미국 인디언으로부터 빼앗은 땅을 돌려주는 것이었다.
(2) 미국 인디언의 전통적 문화를 유지하는 것이었다.
(3) 미국 인디언을 미국 문화에 동화시키는 것이었다.
(4) 미국 인디언과 정부와의 모든 접촉을 종료시키는 것이었다.

24 1800년대 말기에 사용된 "8시간 노동, 8시간 수면, 8시간은 여가 생활"이라는 슬로건의 주요 목표는 누구를 위한 것이었는가

(1) 농부들 (3) 기업가들
(2) 정치가들 (4) 조직 노동자

25 "그리고 오늘날 우리는 소비할 수 있는 것보다 더 많은 것을 재배하고있습니다. 오늘날 우리는 사용할 수 있는 것보다 더 많은것을 만들어내고 있습니다. 오늘날 우리의 산업 사회는 정체되어 있습니다; 일자리보다 노동자가 더 많습니다; 투자보다 자본이 더 많습니다. 우리는 더 많은 돈을 필요로 하지 않습니다 - 우리에게 필요한 것은 보다 많은 유통과 보다 많은 고용입니다. 그러므로 우리는 농작물에 대한 새로운 시장, 자본의 새로운 사용처, 노동자를 위한 새로운 일자리를 찾아야 합니다 "

- 상원의원 알버트 베버리지 (Albert J. Beveridge), 1898년

이 글은 1800년대 말의 정치 지도자들이 다음 중 어느 정책을 채택한 이유를 설명하고 있습니까?

(1) 제국주의 (3) 보호주의
(2) 고립주의 (4) 집단의 안전

26 추문 폭로자들은 무엇을 함으로써 20세기 초반 진보주의(Progressivism)의 발생에 기여했는가?

(1) 대규모 정부에 대한 도전과 이전 상태의 복귀를 촉구함으로서
(2) 기업과 정부에 만연되어 있는 부패를 노출시킴으로서
(3) 부유한 미국인들에 대한 호의적인 자서전을 저술함으로서
(4) 여성의 참정권 운동에 동조함으로서

27 다음 중 어느 사항의 개발로 인하여 헨리 포드는 미국의 산업화에 그 지대한 공헌을 했는가?

(1) 조립 라인
(2) 전기 자동차
(3) 최초의 지주 회사
(4) 새로운 제철 공정

28 진보주의 시대(Progressive Era)에 달성된 여권의 운동의 오랜 목표는 무엇인가?

(1) 투표권
(2) 재산 소유권
(3) 동등한 노동에 대한 동등한 임금
(4) 고용과 교육의 동등한 기회

아래 시와 사회과에 대한 지식을 바탕으로 29번 문제에 답하십시오.

편도 티켓

이제 넌더리가 난다,
짐 크로우 법이,
무섭고 잔인한 자들이,
폭력을 휘두르고 도망치는 자들이,
나를 두려워하는 자들이.
나는 나의 생활을 정리하고,
편도 티켓에 실어,
멀리 가련다,
북쪽으로,
서쪽으로,
가버린다!

- 랭스튼 휴즈(Langston Hughes), 1926년

29 작가가 자신은 "가버린다"고 표현한 이유는?

(1) 북부 산업 지방에는 일자리가 없었기 때문
(2) 서부에는 인종 차별이 없었기 때문
(3) 북부에는 농사지을 땅이 더 많기 때문
(4) 인종 차별이 그를 몰아냈기 때문

---

30 1890년대에 조셉 퓰리처와 윌리암 랜돌프 허스트는 무엇에 대한 대중의 지원을 얻기 위해 황색 저널리즘을 사용했는가?

(1) 인민당 후보들의 선출
(2) 윌리암 맥킨리의 대통령 후보 자리
(3) 풀만(Pullman) 파업에서 노동자의 목표
(4) 미서 전쟁(Spanish - American War)

31 워싱턴 컨퍼런스(1921-1922)와 켈로그-브라이언드 조약(1928)에서 조인된 협정은 무엇을 위한 노력이었는가?

(1) 군사 독재의 확산을 제한
(2) 국제 협약을 통한 평화 유지
(3) 제1차 세계대전 이후 새로운 군사 동맹의 형성
(4) 동 유럽에 민주정부를세우기 위한 노력

32 다음 사건 중 1920년대의 토착 문화 보호(nativism)의 표현을 대표하는 사건은?

(1) 진화론을 가르친 존 스콥스(John Scopes)에 대한 재판
(2) 이민을 제한하는 쿼터 제도의 채택
(3) 찰스 린드버그(Charles Lindbergh)의 단독 대서양 횡단 비행
(4) 관전 스포츠 경기에 대한 인기 상승

33 다음 중 1920년대 중반의 호경기 동안에 미국 농부의 사정을 가장 정확히 묘사한 문장은 ?

(1) 비옥한 땅과 농사 장비의 부족으로 농장 소득이 하락했다.
(2) 과다 생산은 농부들의 호경기 동참을 방해했다.
(3) 보조금 등의 정부 프로그램들은 농부의 소득을 급격히 증가시켰다.
(4) 농산품의 가격 인상은 농부의 생활 수준을 높이는 결과를 초래했다.

34 1920년대의 대공황을 초래하는데 경제적 추세는?

(1) 대량 생산된 물품의 가격 인상
(2) 소득 세율의 증가
(3) 관세율의 하락
(4) 빈부간의 소득 격차

35 다음 중 프랭클린 D. 루즈벨트 대통령의 뉴딜 정책에 대해 가장 거세게 반발한 단체는 ?

(1) 서부 농민들
(2) 기업 지도자들
(3) 공장 노동자들
(4) 최근 이민자들

36 다음 중 금주법(1919-1933)을 통한 실험에서 이끌어 낼 수 있는 가장 적절한 일반론은?

(1) 사회적 자세는 법의 집행을 어렵게 만들 수 있다.
(2) 미국인은 높은 세율을 혐오한다.
(3) 도덕성은 성공적으로 입법화할 수 있다.
(4) 국민은 공동의 이익을 위해 희생할 의지가 있다.

37 대법원에서 일부의 뉴딜 법 조항이 헌법에 위배된다고 선언한 이유는?

(1) 이 법규들이 연방정부의 권한을 지나치게 확대했기 때문
(2) 이 법규들이 연방정부의 채무를 강요했기 때문
(3) 이 법규들이 소수 인종과 여성의 권리를 무시했기 때문
(4) 이 법규들이 원래 의도하는 문제 해결에 실패했기 때문

38
- 1937년 현금 판매법(Cash and Carry)
- 1940년 해군 기지 구축함 정책(Destroyers for Naval Bases Deal)
- 1941년 무기 대여법(Lend-Lease Act)

제2차 세계대전 전에 통과된 이러한 법들이 보여주는 미국 외교 정책의 변화는 무엇인가?

(1) 중립에서 보다 직접적 참여로의 전환
(2) 보다 중립적인 위치 고수를 위한 노력
(3) 고립주의로부터 공산주의 봉쇄로 이동
(4) 연합국 및 추축국 모두를 지원하려는 의도

39 제2차 세계대전 동안 많은 여성들은 다음 중 어느 사항에 때문에 그들의 역할 변화를 경험했는가?

(1) 전투에 참여함
(2) 과거 남성들의 전유물이었던 직업을 차지
(3) 대부분의 법인들을 관리
(4) 의회에서 일부 위원회의 의장을 역임

40 1950년대 드와잇 D. 아이젠하워 대통령이 사용한 도미노 이론은 무엇을 정당화하기 위한 것이었는가?

(1) 연방정부의 군대를 아칸소 주 리틀록으로 파견
(2) 미국의 월남 참여
(3) 국제연합(UN) 가입
(4) 수에즈 운하 위기에서 영국과 프랑스에 반대

41 "본인은 미국과 유럽, 소련, 중국, 일본이 상대방을 적대시하는 대신 균형을 이루면서 강력하고 건전한 관계를 이룰 때 세계는 보다 안전하고 나은 곳이 되리라 생각합니다."
- 리차드 닉슨(Richard Nixon), 1973년

닉슨 대통령은 이러한 아이디어를 다음 중 어느 사항을통해 실천했는가?

(1) 공산 국가들과의 경제적 관계를 확대
(2) 자신의 데탕트 정책 포기
(3) 한국 전쟁의 종식을 선언
(4) 집단 안보 협약의 폐지

42 워터게이트 사건의가장 중요한 결과는 무엇인가?

(1) 대통령의 거부권이 확대되었다.
(2) 대통령이 사임했다.
(3) 의회의 권한이 감소되었다.
(4) 대법원이 약화되었다.

43 냉전 시대 동안 미국과 소련은 직접적인 군사 충돌을 꺼려했는데 그 주요 이유는 무엇인가?

(1) 두 국가에 대한 중국의 위협
(2) 중립국들로부터의 압력
(3) 핵 전쟁에 의한 세계 파괴의 가능성
(4) 중동 석유에 대한 두 국가의 의존

44 빌 클린턴 대통령은 NAFTA(북미자유무역협정)을 지지했는데 그 주요 이유는 무엇인가?

(1) 쿠바와의 무역 관계 정상화
(2) 미국의 경제 성장 촉진
(3) 마약의 미국 유입 저지
(4) 미국 무역 적자의 증가

45 차별 철폐 프로그램의 주요 목표는 무엇인가?

(1) 인종 분리법의 집행
(2) 미국 흑인의 동등한 투표권 확보
(3) 저렴한 육아 서비스 제공
(4) 소수민족과 여성의 경제적 이익 증진

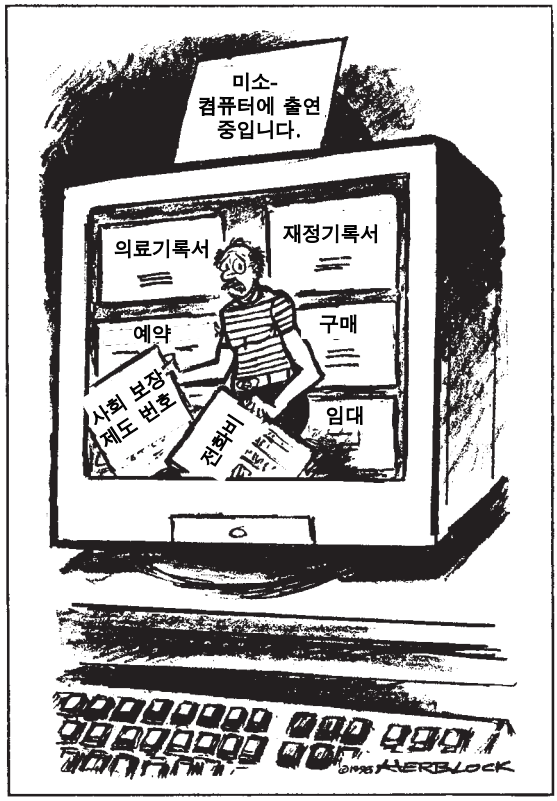

아래의 시사만화와 사회과에 대한 지식을 바탕으로 46번 문제에 답하십시오.

출처: Herblock(개작)

46 이 시사만화가가 컴퓨터를 비판하는 주요 이유는 무엇인가?

(1) 중요한 개인 기록이 빈번히 분실되기 때문
(2) 개인 정보에 대한 비밀이 더 이상 유지되지 않기 때문
(3) 컴퓨터의 사용이 더욱 어려워지기 때문
(4) 컴퓨터 기술이 너무 빨리 쓸모 없게 되기 때문

47 린든 존슨 대통령의 위대한 사회 프로그램은 어떠한 점에서 진보 시대(Progressive Era) 프로그램들과 유사한가?

(1) 반독점법을 엄격히 집행했다는 점에서
(2) 미국 흑인의 공민권 확대에 초점을 맞췄다는 점에서
(3) 연방정부의 권한을 사용하여 사회적 조건을 개선했다는 점에서
(4) 도시 재개발을 주요 관심사로 삼았다는 점에서

아래 화자들의 대화와 사회과에 대한 지식을 바탕으로 48번과 49번 문제에 답하십시오.

화자 A: "폭탄 사용은 전쟁 기간을 단축시키고 미국인의 생명을 구했습니다."

화자 B: "미국은 무인도에서 폭탄의 위력을 과시하는 것만으로일본의 항복을 받아낼 수 있었을지도 모릅니다."

화자 C: "일본이 진주만을 공격했기 때문에 폭탄의 사용은 정당화 되었습니다."

화자 D: "히로시마에 떨어진 폭탄은 60,000명이 넘는 사람의 목숨을 순식간에 앗아갔습니다. 그 대부분은 민간인이었습니다."

48 폭탄의 사용이 적절한 군사적 조치였다는 관점을 가진 화자는 누구인가?

(1) A 및 B
(2) A 및 C
(3) B 및 C
(4) B 및 D

49 이러한 주장이 나왔을 만한 시기는?

(1) 베르사이유 평화 회의 (1919)
(2) 1920년대
(3) 대공황
(4) 제2차 세계대전 이후

50 사회과학자들은 무엇을 설명하기 위해 "미국의 노령화"란 표현을 사용하는가?

(1) 국가 인구의 고령화
(2) 고령의 미국인들이 가진 정치적 힘의 하락
(3) 사회 보장 제도의 실패 가능성
(4) 나이 많은 부부가 낳은 어린아이 숫자의 증가

에세이 문제에 대한 답은 별도의 에세이 책자에 기입하십시오.

파트 II 및 III에 대한 답을 작성할 때, 다음의 일반적 정의에 유념하십시오.

(a) 논하다의 의미는"사실, 조리 있는 설명 및 논증을 사용하여 무엇에 관해 관찰하는 것; 상세히 진술하는 것"
(b) 설명하다의 의미는 "분명히 하거나 이해할 수 있도록 만드는 것; 이유나 원인을 제공; 논리적 전개나 관계를 보여주는 것"

파트 II

주제에 대한 에세이 문제

문제: 서론, 아래의 과제를 다루는 서너 개의 문단으로된 본론과 결론을 포함하는 잘 짜여진 에세이를 작성하십시오.

주제: 헌법의 원칙

미국 대법원의 판례는 미국 사회에 영향을 미친 여러 가지 중요한 사안을 다루어왔다.

과제:

미국 사회에 영향을 미친 대법원의 소송 사건 **두 가지**를 선택하십시오. 선택한 **각** 사건에 대해: • 사건의 역사적 상황을 논한다. • 그 사건에 대한 대법원의 결정을 설명한다. • 그 결정이 미국 사회에 미친 영향을 논한다.

자신이 미국 역사에 관해 공부한 내용 가운데서 어떠한 사례라도 사용할 수 있습니다. 다음은 그러한 사례에 대한 제안의 일부입니다:

McCulloch v. Maryland (1818) - 연방정부의 우월권
Schenck v. United States (1919) - 언론의 자유
Korematsu v. United States (1944) - 법에 의한 동등한 보호
Brown v. Board of Education of Topeka (1954) - 법에 의한 동등한 보호
Engel v. Vitale (1962) - 교회와 국가의 분리
Miranda v. Arizona (1966) - 피고의 권리
Roe v. Wade (1973) - 프라이버시에 대한 권리
Vernonia School District v. Action (1995) - 수색과 압류

위의 제안으로 국한되지 않음.

지침:

에세이의 요구사항:
- *과제*의 모든 측면을 다룬다.
- 관련 있는 사실, 본보기및 세부 사항으로 주제를 뒷받침한다.
- 논리적이고 분명한 계획에 근거하는 구조를 사용한다.
- *과제*의 단순한 반복이 아닌 틀을 확립하여 주제를 도입하며 주제의 요약을 통해 결론을 내린다.

성명 _____ **학교명** _____

파트 III

문서를 바탕으로 한 문제

이 문제는 함께 제공하는 문서들(1-8)을 바탕으로 한 것입니다. 이 문제의 의도는 역사적 문서를 다루는 능력을 테스트하는 것입니다. 문서들의 일부는 문제로 만들기 위해 편집되었습니다. 문서의 분석 시 그 출처와 문서에 반영된 관점을 고려하면 도움이 될 것입니다.

역사적 배경:

제2차 세계대전 이후 미국과 소련은 두개의 초강대국으로 등장했다.. . 이에 따라 소위 냉전으로 알려진 두 국가 사이의 경쟁적 관계를 초래하게 되었다. 이러한 냉전은 미국의 외교 정책에 영향을 주었으며, 동시에 미국의 국내 정책과 미국 사회에 커다란 영향을 가져왔다.

과제: 주어진 문서의 정보와 미국 역사에 관한 지식을 사용하여, 파트 A의 각 문서 뒤에 나오는 문제에 답하십시오. 이 문제의 답은 파트 B의 다음과 같은 주제에 대한 에세이 작성에 도움이 됩니다:

- 냉전이 미국의 국내 정책과 미국 사회에 어떻게 영향을 주었는지 논하십시오.

파트 A

단답식 문제

설명: 문서를 분석한 다음 문서 뒤에 나오는 문제에 대한 답을 빈칸에 기입하십시오.

문서 I

파트 I

지원자에 대한 조사

연방정부의 행정부 산하 모든 부서와 기관에 고용되는 모든 민간인에 대한 충성심 조사를 실시한다...

파트 V

〔고용〕의 표준

충성심 판정과 관련하여 고려될 수 있는 지원자나 피고용인의 활동 및 참여 조직에는 다음이 포함될 수 있다:

법무장관이 지적한 전체주의자, 파시스트, 공산주의자, 파괴분자 또는 미국 헌법이 부여하는 개인의 권리를 부인하는 무력이나 폭력 행동의 실행을 옹호 또는 승인하는 방침을 채택하거나 비헌법적 수단에 의해 연방합중국의 정부 형태에 대한 변형을 추구하는 모든 국외나 국내의 조직, 협회, 운동, 단체 및 개인들 모임의 회원, 협력 관계 또는 공감을 나타내는 관계 ...

- 해리 트루먼 대통령의 대통렬 명령 9835 (1947)

1 위 문장에 의하면 이 대통령명령의 구체적인 목적은 무엇인가? [1]

_____

_____

점수

문서 2

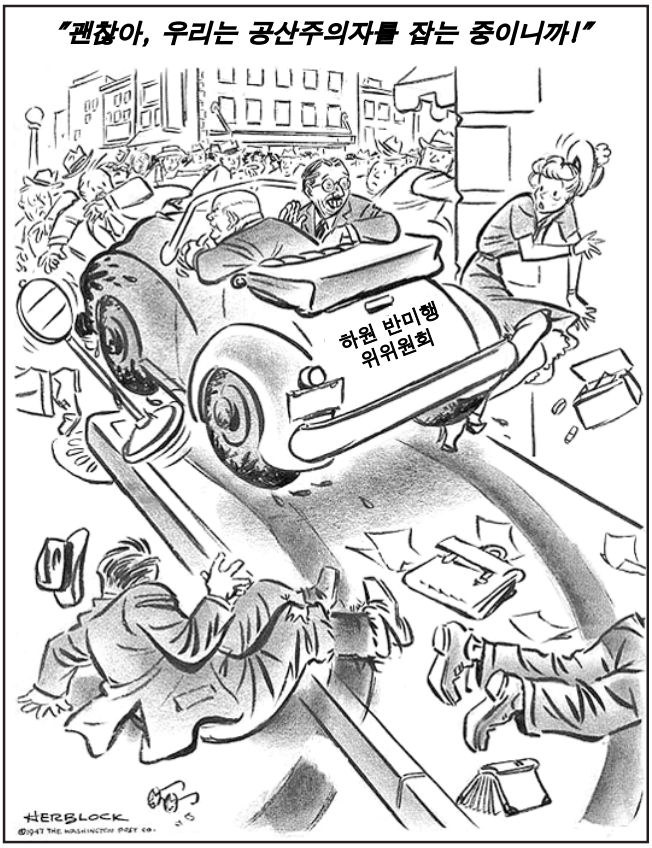

출처: Herblock, 워싱턴 포스트, 1947 (개작)

2 이 시사 만화가는 하원 반미행위위원회의 어떤 면을 비판하는가? [1]

점수

문서 3

미국이 당면한 가장 중요한 문제들 1953-1962	
1953	한국 전쟁
1954	전쟁의 위협
1955	평화 추구
1956	전쟁의 위협
1957	전쟁 방지
1958	경제적 상황
1959	평화 유지
1960	소련과의 관계
1961	물가와 인플레
1962	전쟁, 평화 및 국제적 긴장

출처: 갤럽 여론 조사, 2권 및 3권
Random House (개작)

3 이러한 갤럽 여론 조사 결과에 따르면, 1953년부터 1962년까지 미국에서 중대한 문제는 무엇이었는가? [1]

_____

_____

점수

문서 4

줄리어스와 에설 로젠버그의 재판에 대한 반응

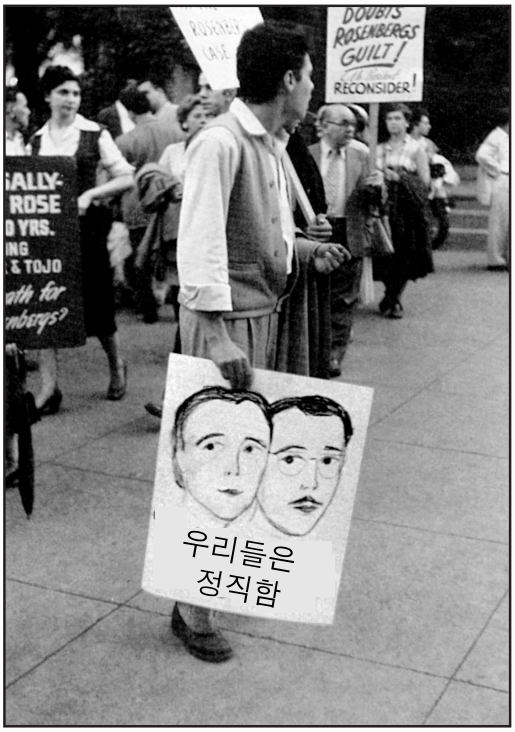

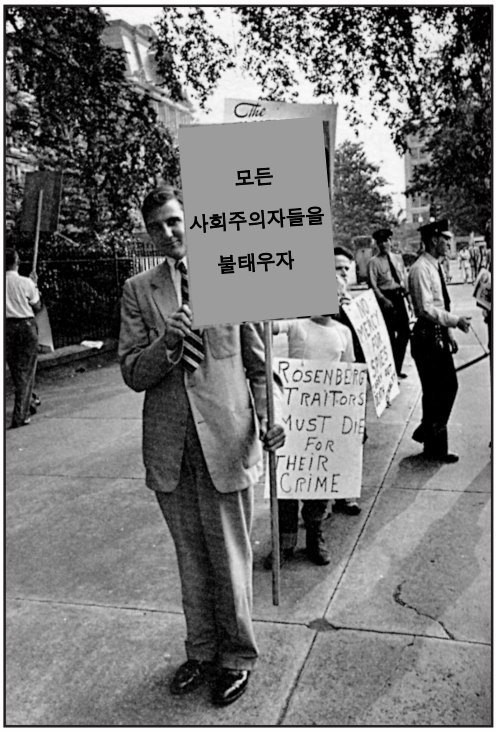

출처: Elliott Erwitt, Magnum Photos

4 위의 사진에 의하면, 로젠버그 재판은 미국 사회에 어떠한 영향을 주었는가? [1]

_____

_____

점수

문서 5

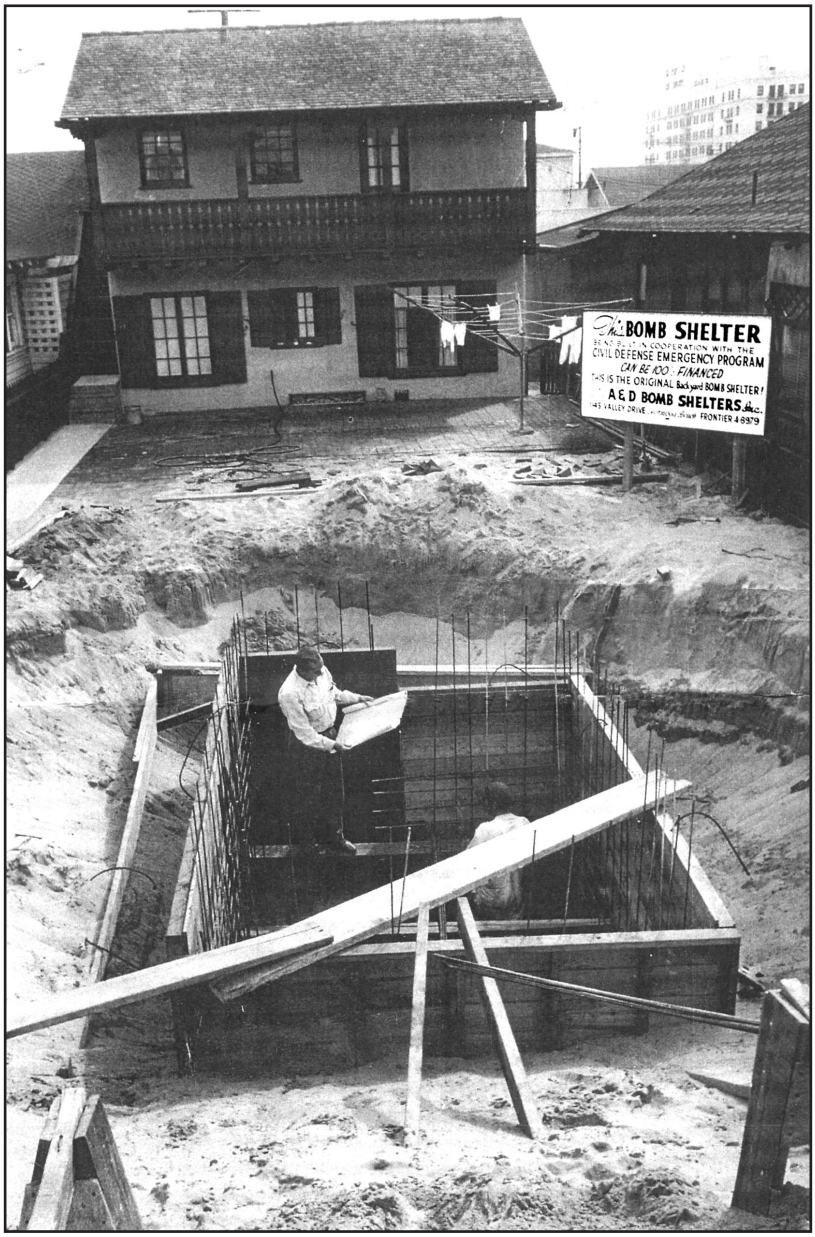

방공호 대피소 만들기
출처: Loomis Dean, 라이프지, 1951

5 이 사진은 냉전이 미국 사회에 미친 영향에 대하여 무엇을 보여주는가? [1]

점수

문서 6

스퍼트닉이 미국 교육에 미친 영향

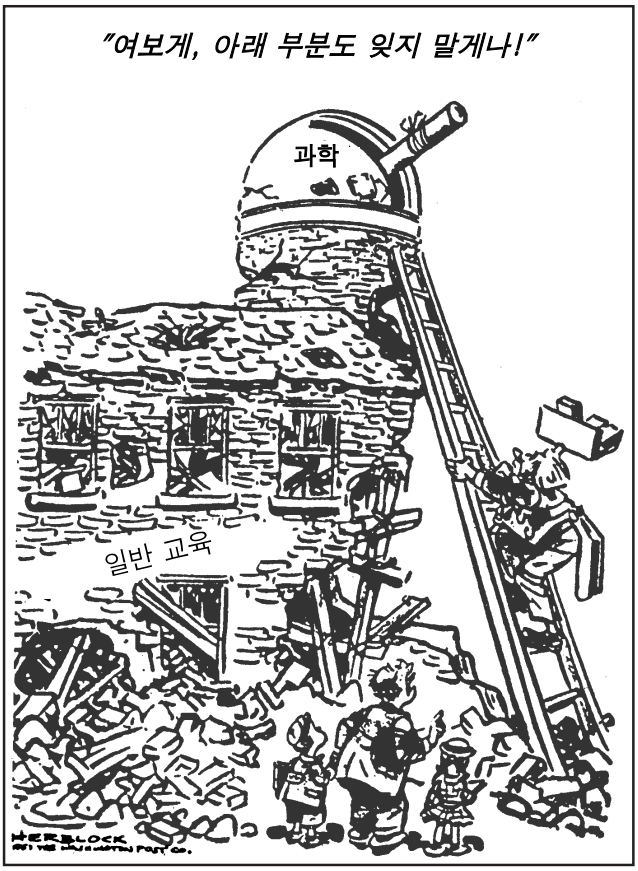

출처: Herblock, 워싱턴 포스트, 1957 (개작)

6 이 시사 만화가는 소련의 스퍼트닉(Sputnik) 위성 발사가 미국 교육에 어떠한 영향을 주었다고 생각하는가?

_____

_____

점수

문서 7

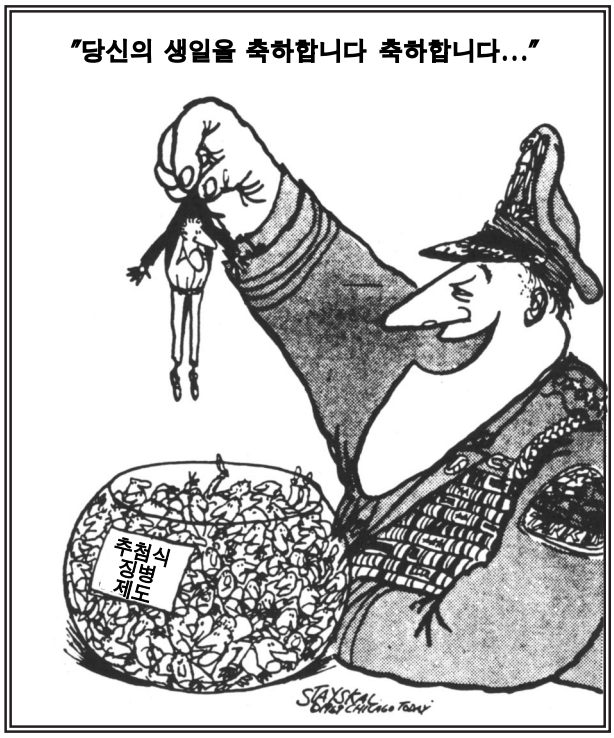

출처: Stayskal, *Chicago Today*

7 이 이 시사 만화가에의하면, 냉전은 18세 생일에 가까워지는 미국 남자에게 어떠한 영향을 주었는가? [1]

_____

_____

접수

문서 8

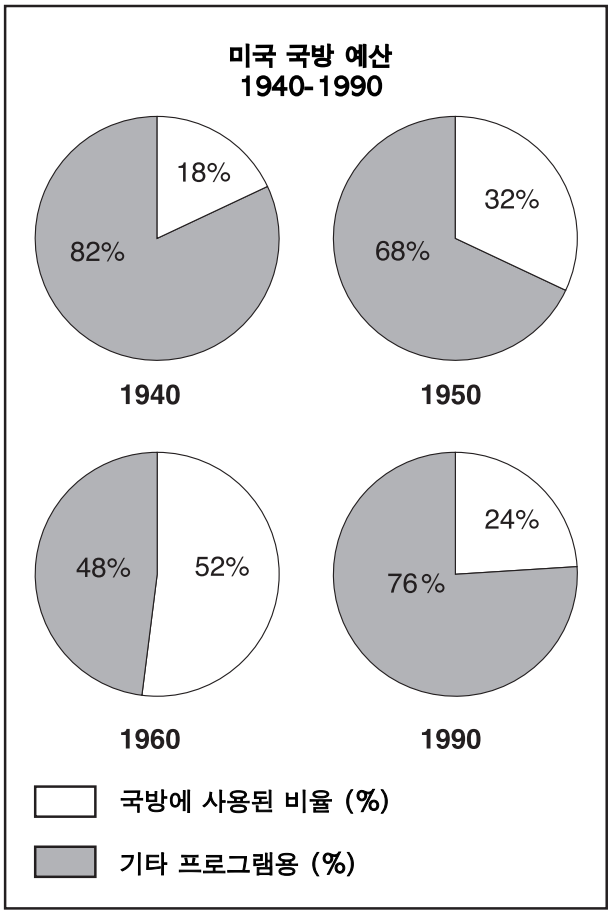

- 과거 미국 예산 표
출처: http://w3.access.gpo.gov/usbudget/fy2000 (개작)

8 이 표에 의하면, 냉전은 미국 국방 예산에 어떠한 영향을 주었는가? [1]

_____

_____

점수

파트 B

에세이

문제: 서론과 몇몇의 문단으로 된 본론 및 결론을 포함하는 잘 짜여진 에세이를 쓰십시오. 에세이의 본론에는 적어도 **5개** 문서가 제공하는 증거를 사용하십시오. 자신의 의견을 관련 있는 사실, 사례 및 세부 사항으로 뒷받침 하십시오. 그 밖의 외부 정보를 포함시키십시오.

역사적 배경:

제2차 세계대전 이후 미국과 소련은 2개의 초강대국으로 등장했다. 이에 따라 소위 냉전으로 알려진 두 국가 사이의 경쟁적 관계가 생겨나게 되었다. 이러한 냉전은 미국의 외교 정책에 영향을 주었으며, 동시에 미국의 국내 정책과 미국 사회에 커다란 영향을 가져왔다.

과제: 문서들이 제공하는 정보와 미국 역사에 관한 지식을 바탕으로 다음에 관한 에세이를 작성하십시오:

- 냉전이 연방합중국의 국내 정책과 미국 사회에 어떻게 영향을 주었는지 논하라.

지침:

에세이의 요구사항:

- 적어도 **5개** 문서를 정확히 분석하고 해석하여 *과제*의 모든 측면을 다룬다.
- 에세이 본론에 문서가 제공하는 정보를 포함시킨다.
- 그 밖의 관련 있는 외부 정보를 포함시킨다.
- 관련 있는 사실, 본보기및 세부 사항으로 주제를 뒷받침한다.
- 논리적이고 분명한 계획에 근거하는 구조를 사용한다.
- *과제*나 *역사적 배경*의 단순한 반복 이상의 틀을 확립하여 주제를 도입하며 주제의 요약을 통해 결론을 내린다.

절취선

The University of the State of NewYork

REGENTS HIGH SCHOOL EXAMINATION

미국 역사 및 정부

2003년 1월 29일 - 오전 1:15 - 오후 4:15에만 실시

답안지

학생 ..... 성별: ( ) 남 ( ) 여

교사 .....

학교명 .....

파트 I에 대한 답은 답안지에 기입하십시오. 파트 III A에 대한 답은 시험 책자에 기입하십시오. 파트 II 및 III B에 대한 답은 별도의 에세이 책자에 기입하십시오.

교사가 기입

파트 I 점수	_____
파트 III A 점수	_____
파트 I 및 III A 점수 합계	
파트 II 에세이 점수	_____
파트 III B 에세이 점수	_____
에세이 점수 합계	
최종 점수 (환산표에 의한 점수)	

파트 I

1.....	26.....
2.....	27.....
3.....	28.....
4.....	29.....
5.....	30.....
6.....	31.....
7.....	32.....
8.....	33.....
9.....	34.....
10.....	35.....
11.....	36.....
12.....	37.....
13.....	38.....
14.....	39.....
15.....	40.....
16.....	41.....
17.....	42.....
18.....	43.....
19.....	44.....
20.....	45.....
21.....	46.....
22.....	47.....
23.....	48.....
24.....	49.....
25.....	50.....

정답

시험을 완료한 학생은 아래 진술문에 서명해야 합니다.

본인은 시험을 치르기 이전에 문제나 답에 대해 어떠한 불법적 사전 지식이 없었으며 시험 동안 문제에 대한 답변을 하는데 있어서 어떠한 도움도 받지 않았음을 본 시험의 종료와 함께 확인하는 바입니다.

_____

서명

절취선

절취선

절취선